Число і цифра 3

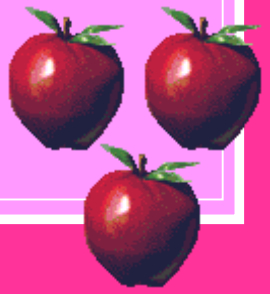

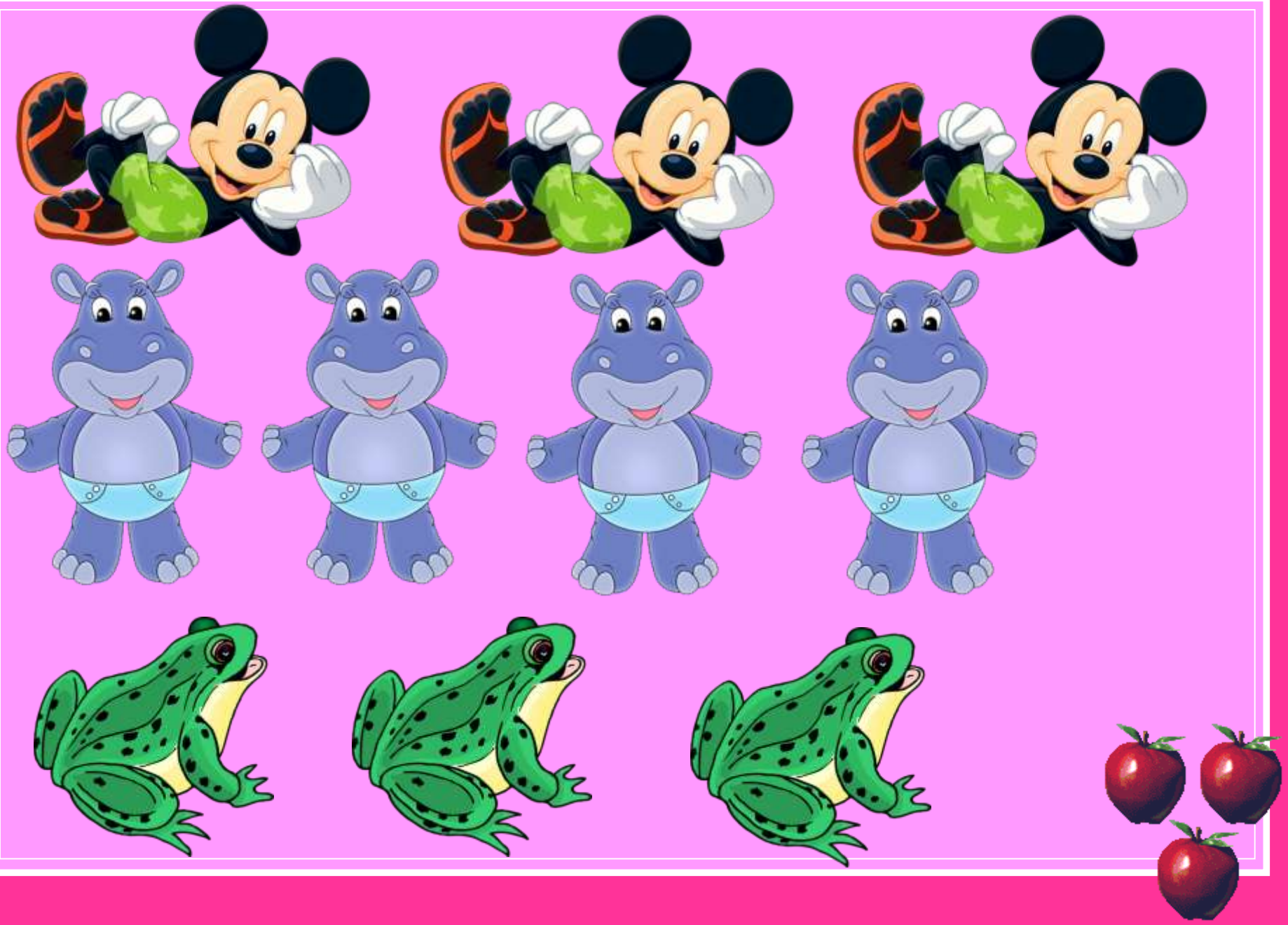

Скільки поросят?

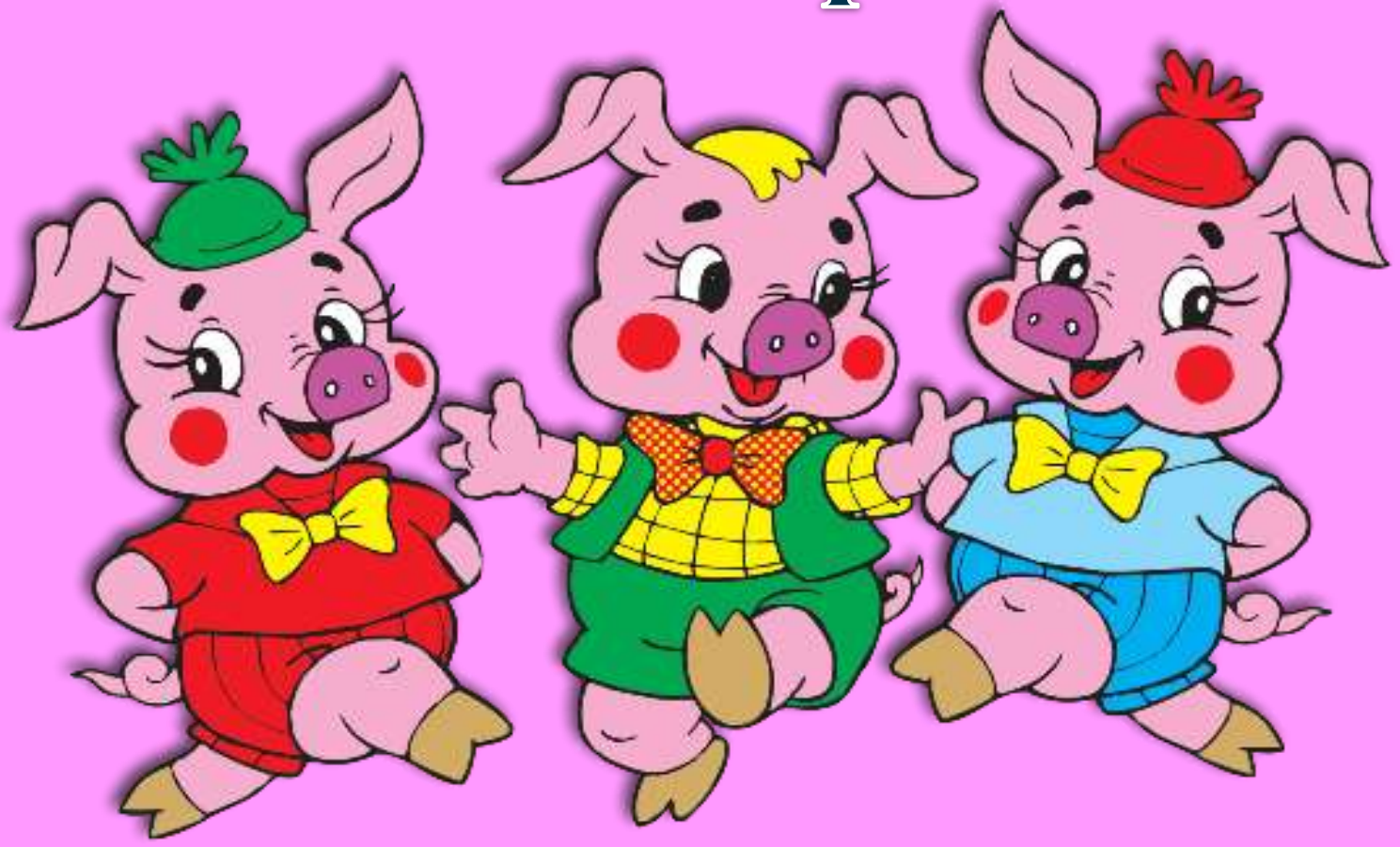

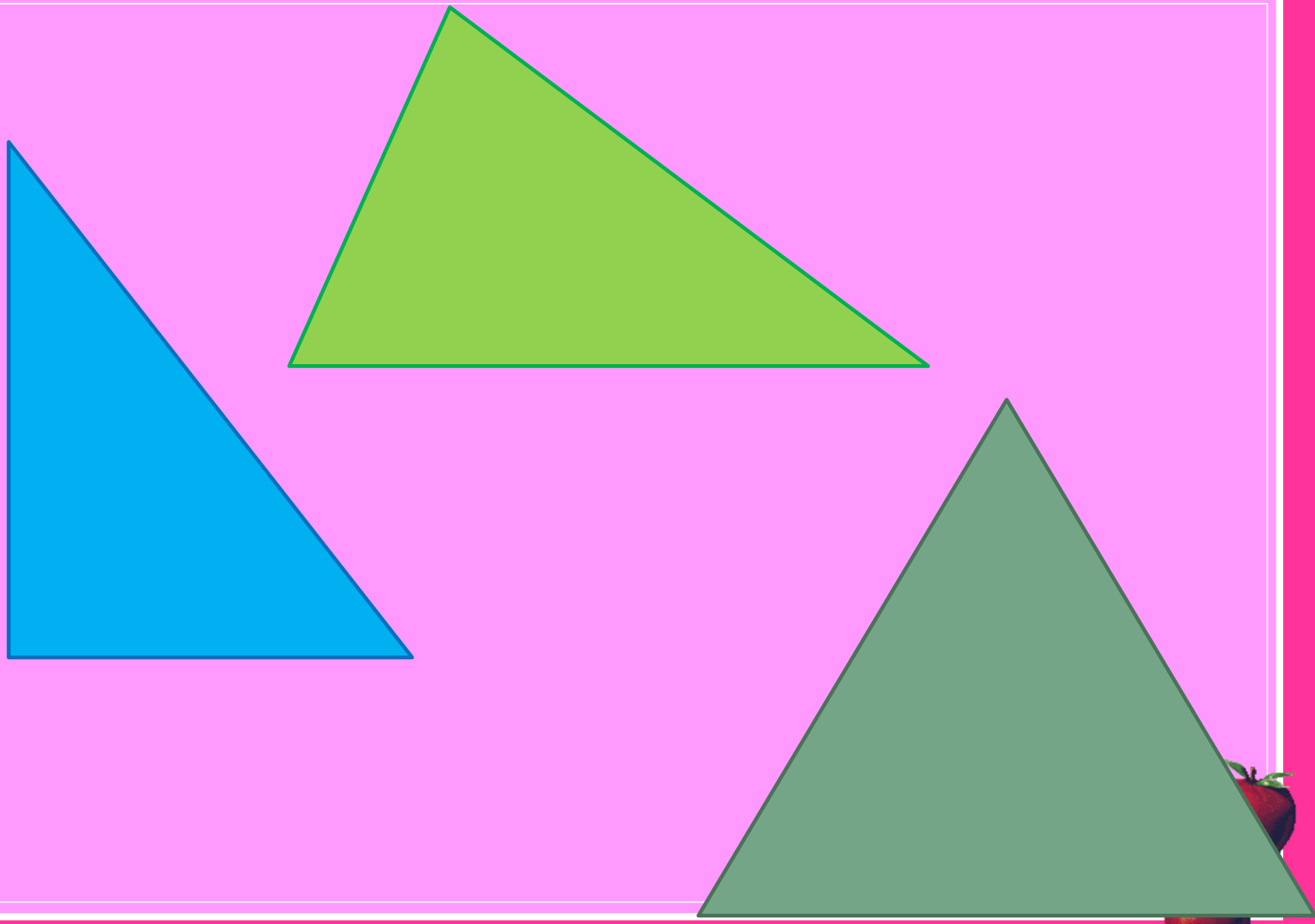

Які ознаки трикутника ви знаєте?

Склади трикутник

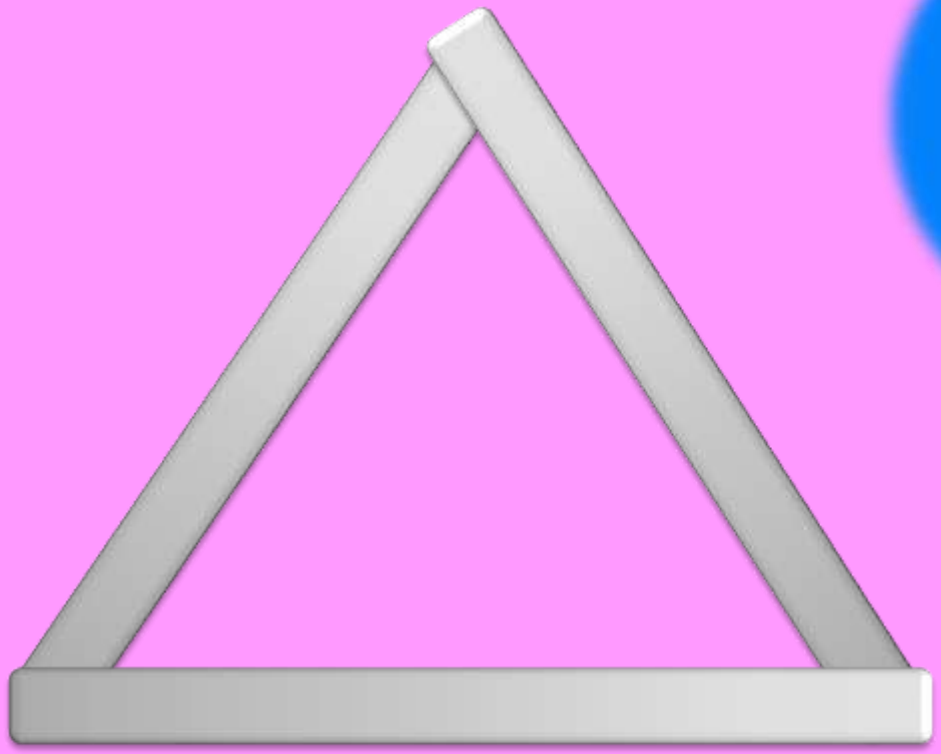

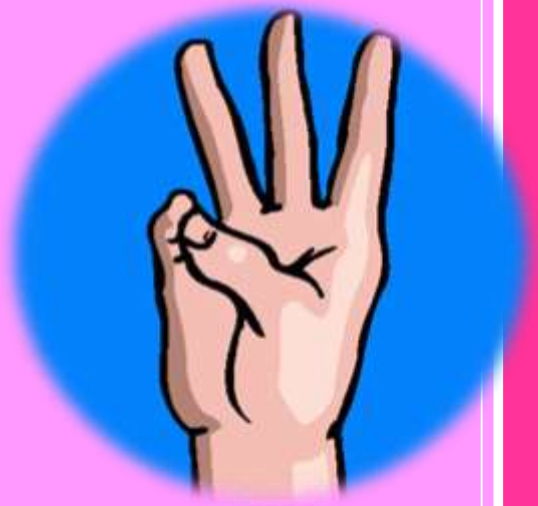

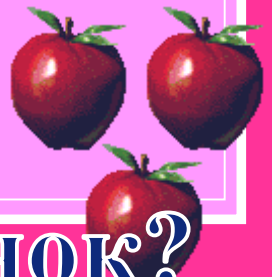

Скільки тобі знадобилось паличок?

УТВОРЕННЯ ЧИСЛА

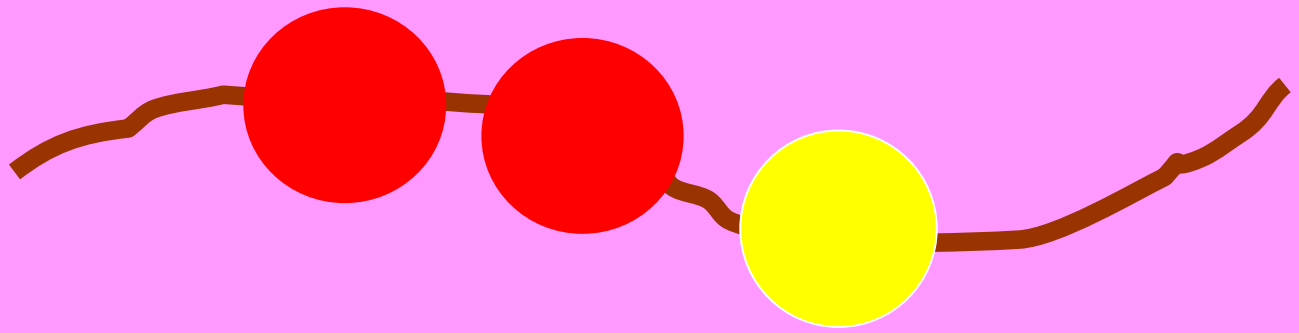

Число три позначається цифрою 3.

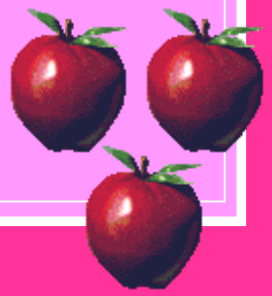

Перші цифри –

дві сестри.

Ось і третя – цифра

три.

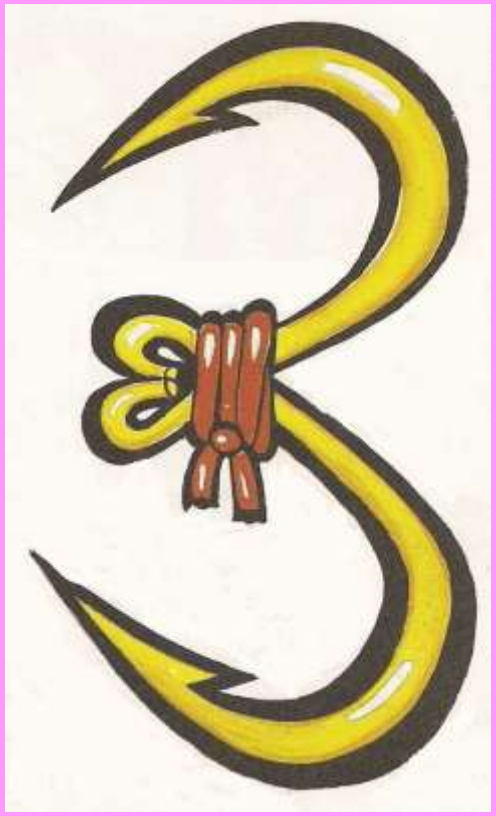

Трійку –

третій із значків,

Складено із двох гачків.

3

На що схожа цифра 3?

Де пісочок і травичка
в’ється стрічка невеличка.
Не чіпай її, це змійка
тут скрутилась наче трійка

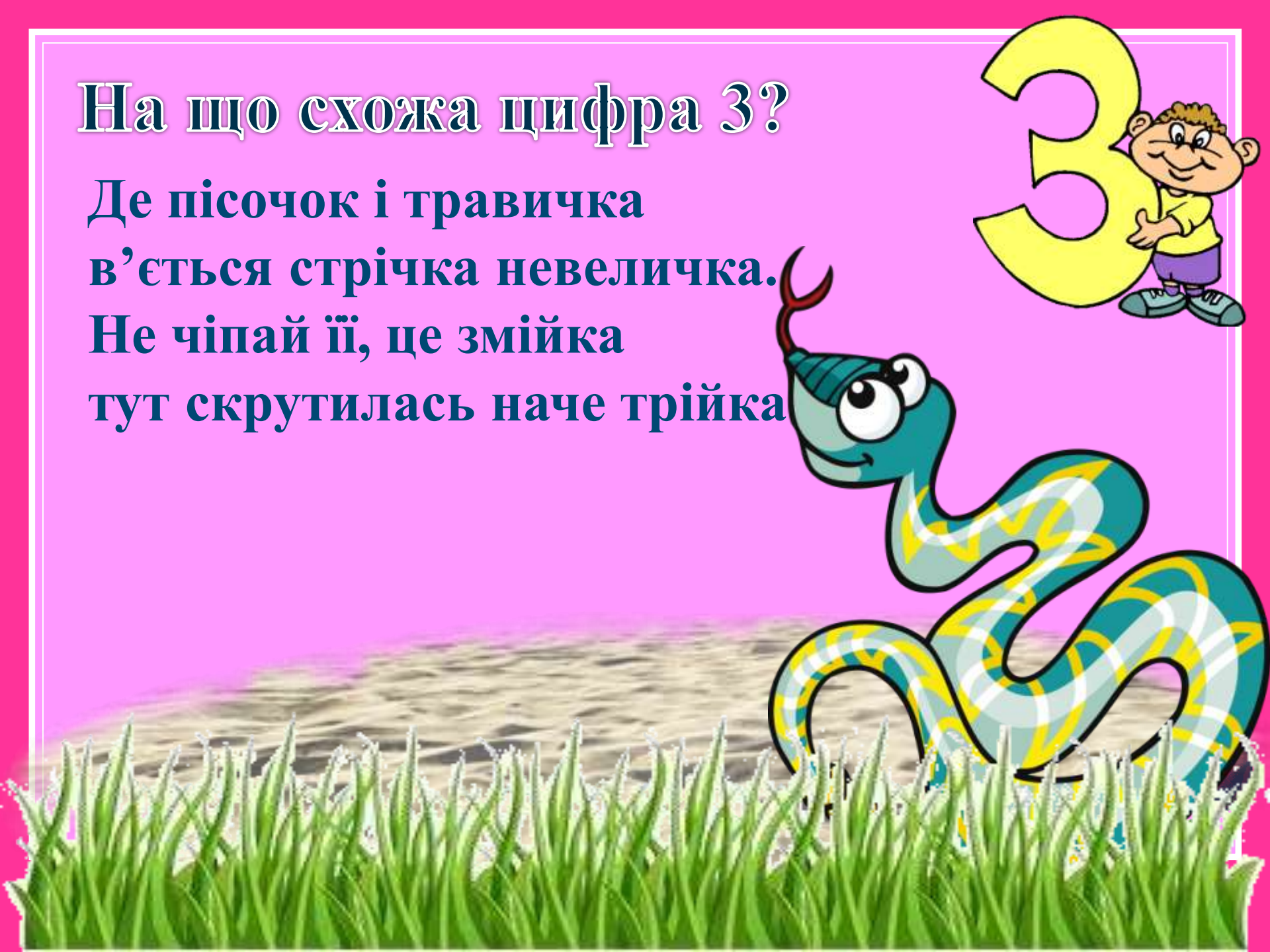

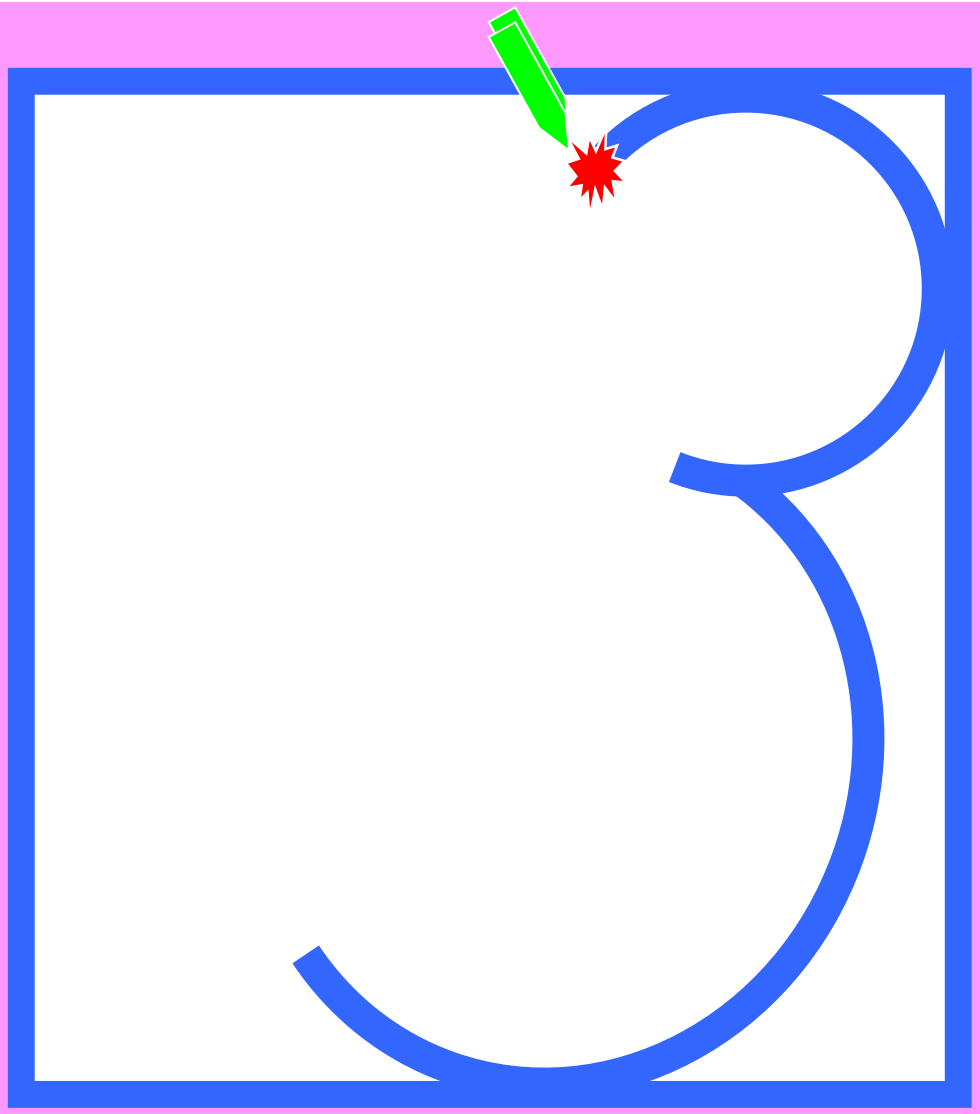

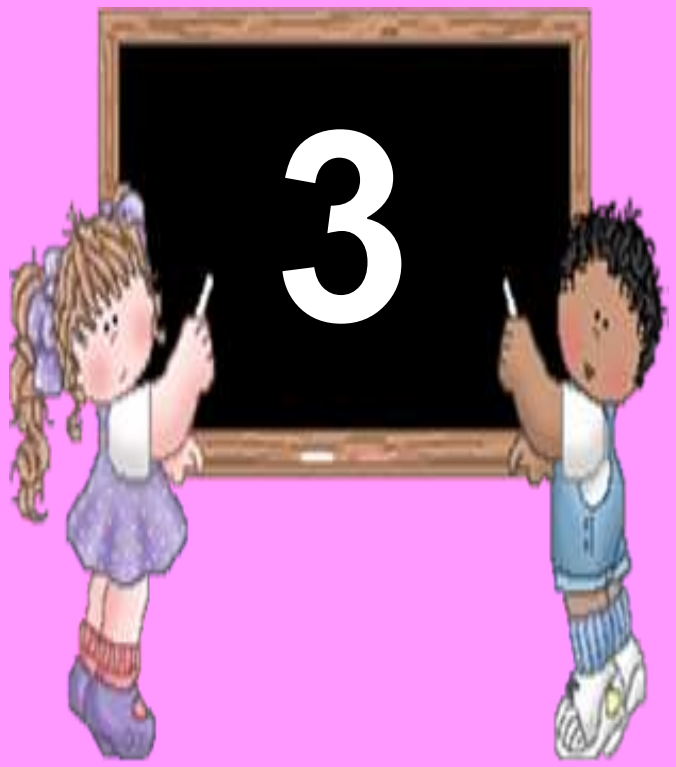
3

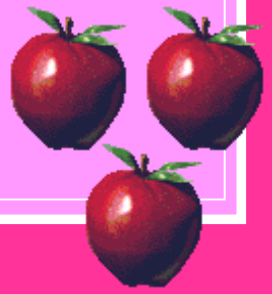

Що зайве?

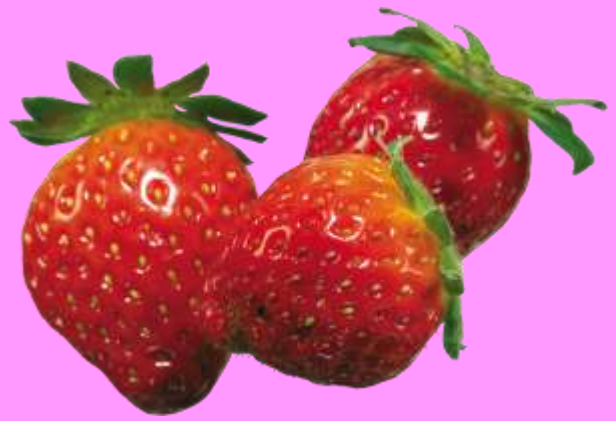

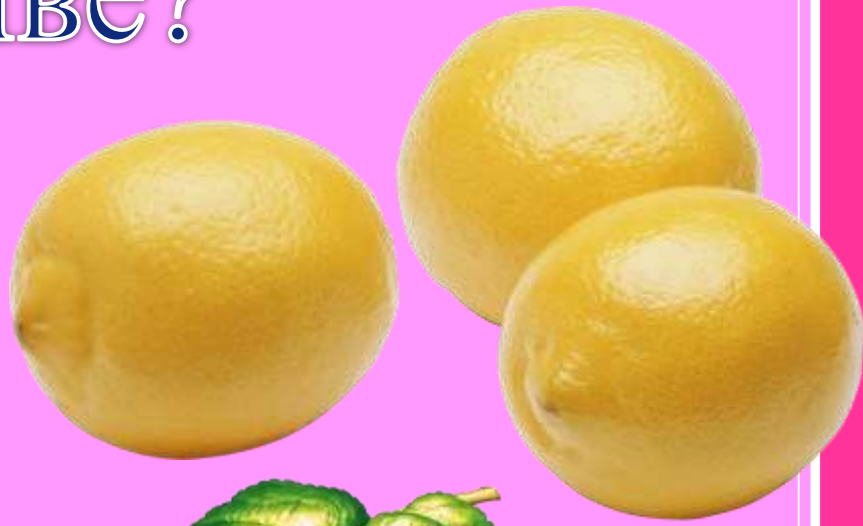

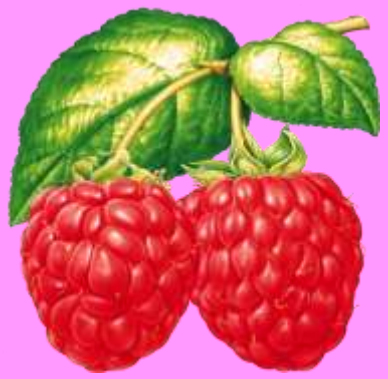

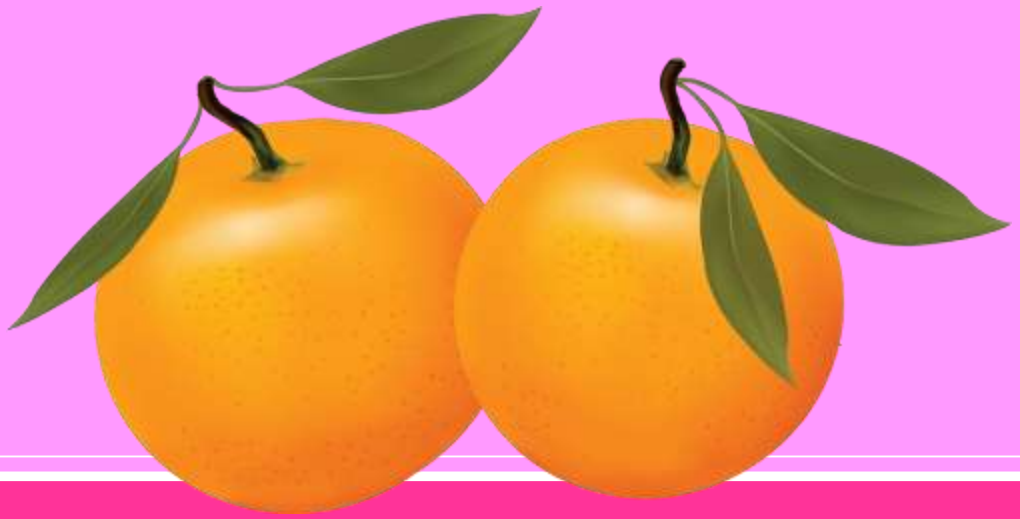

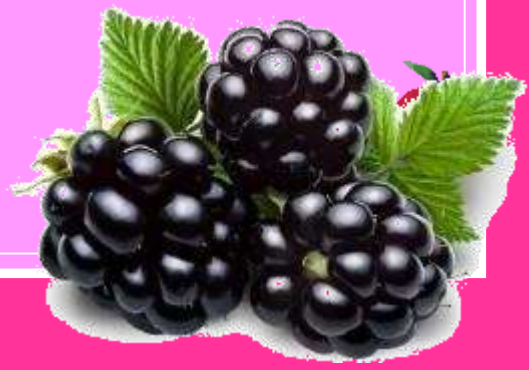

Запиши чого і скільки на малюнку.

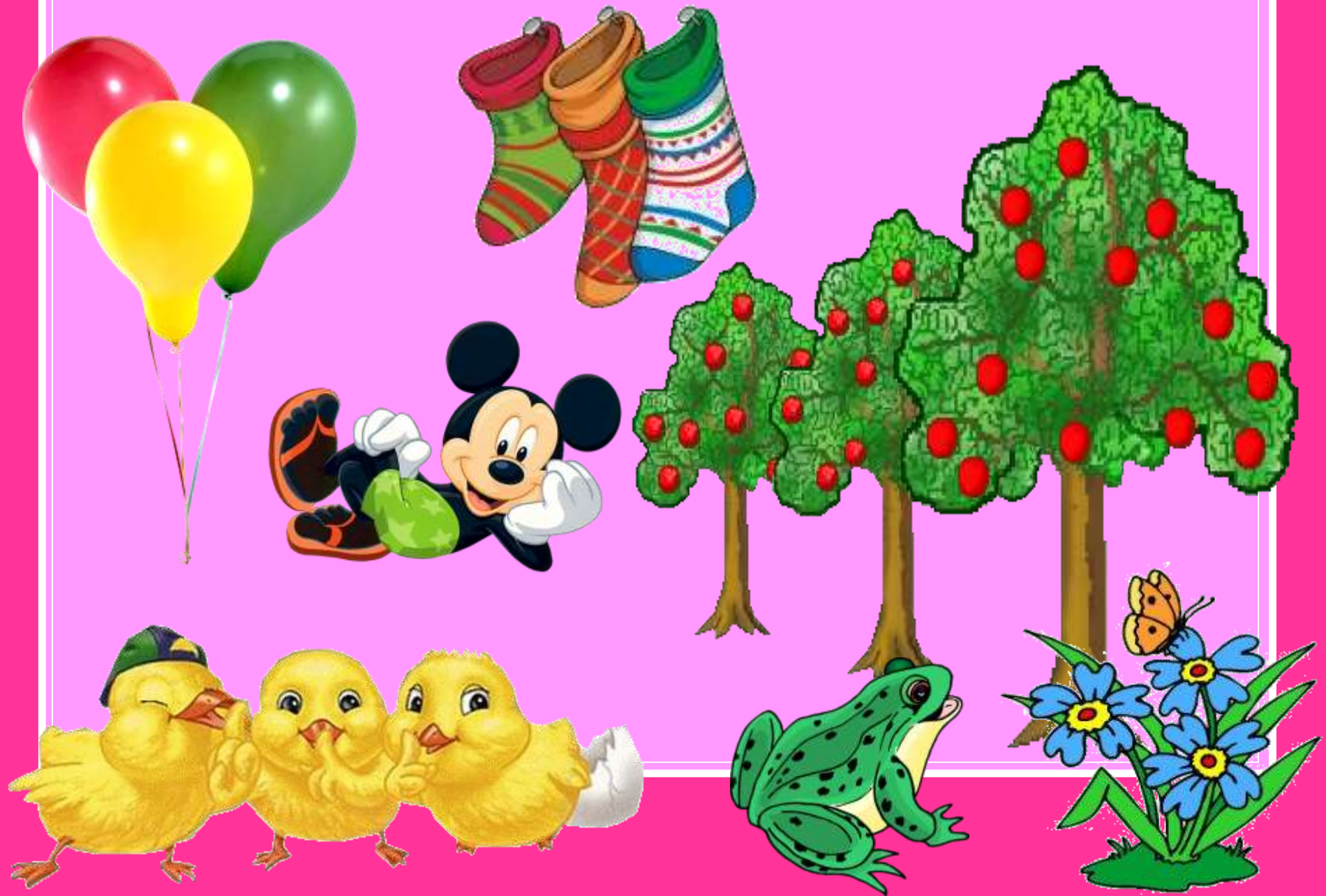

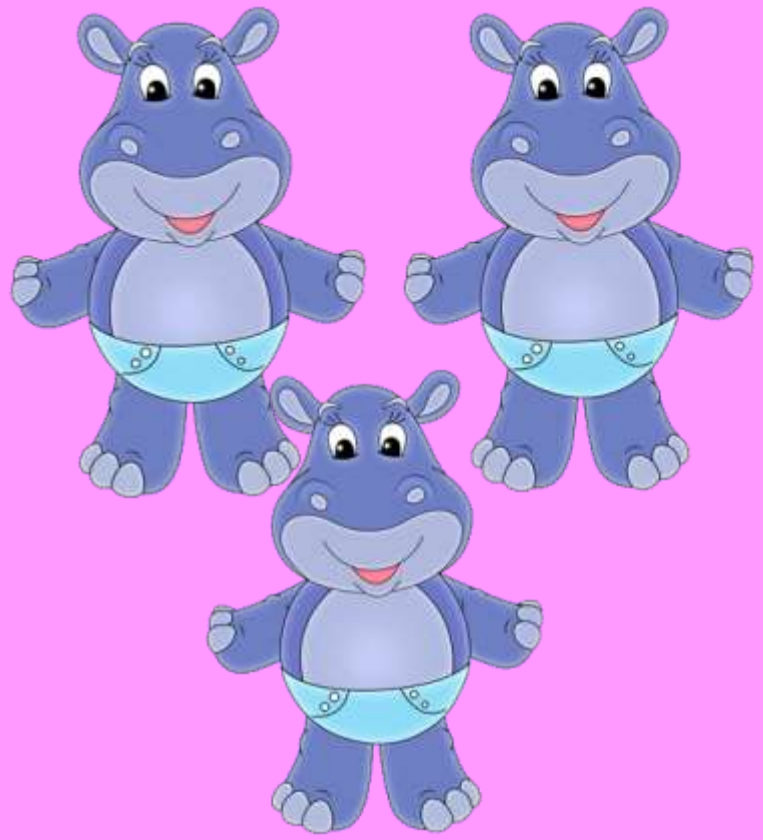

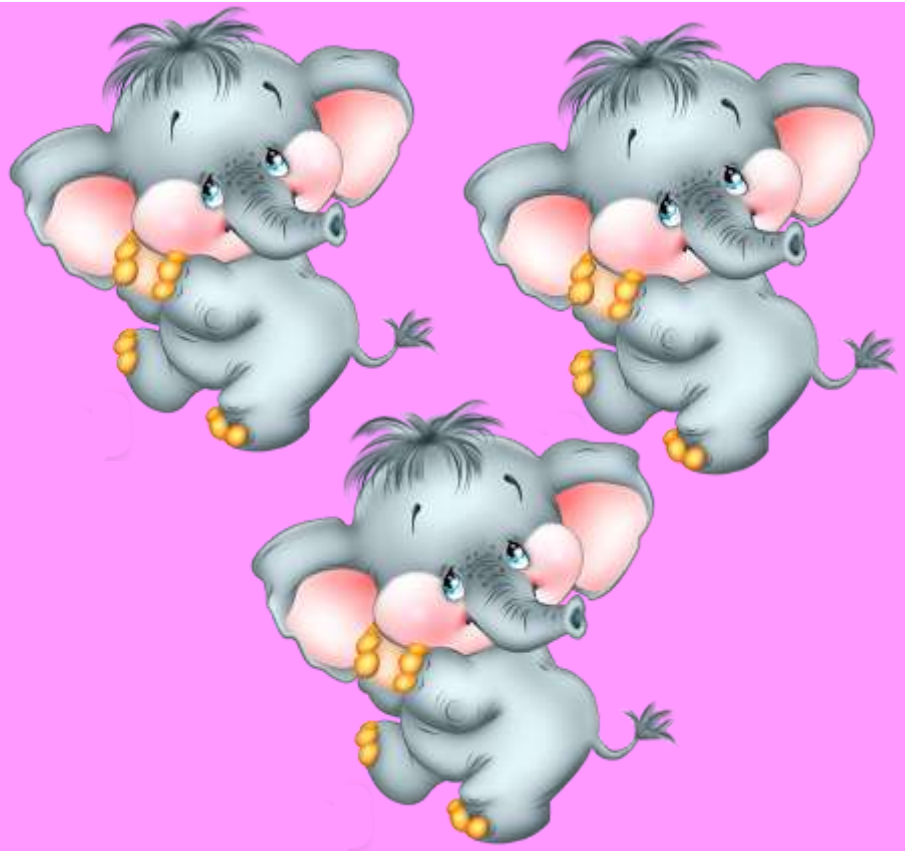

3 = 3

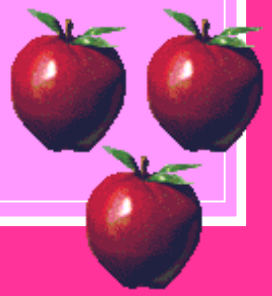

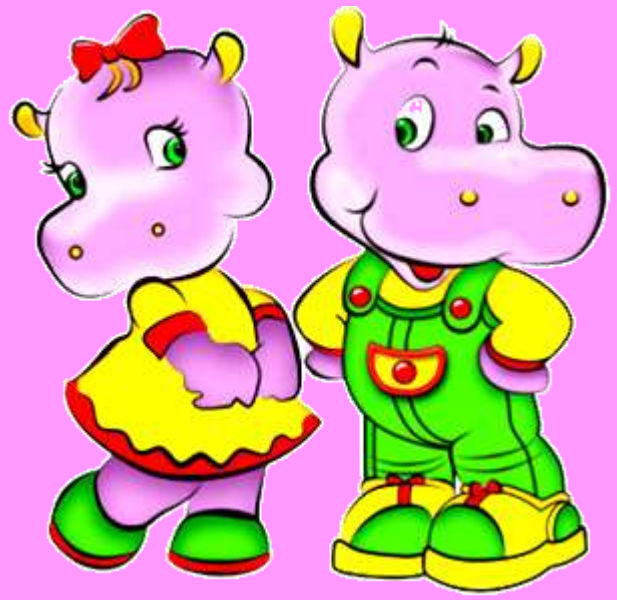

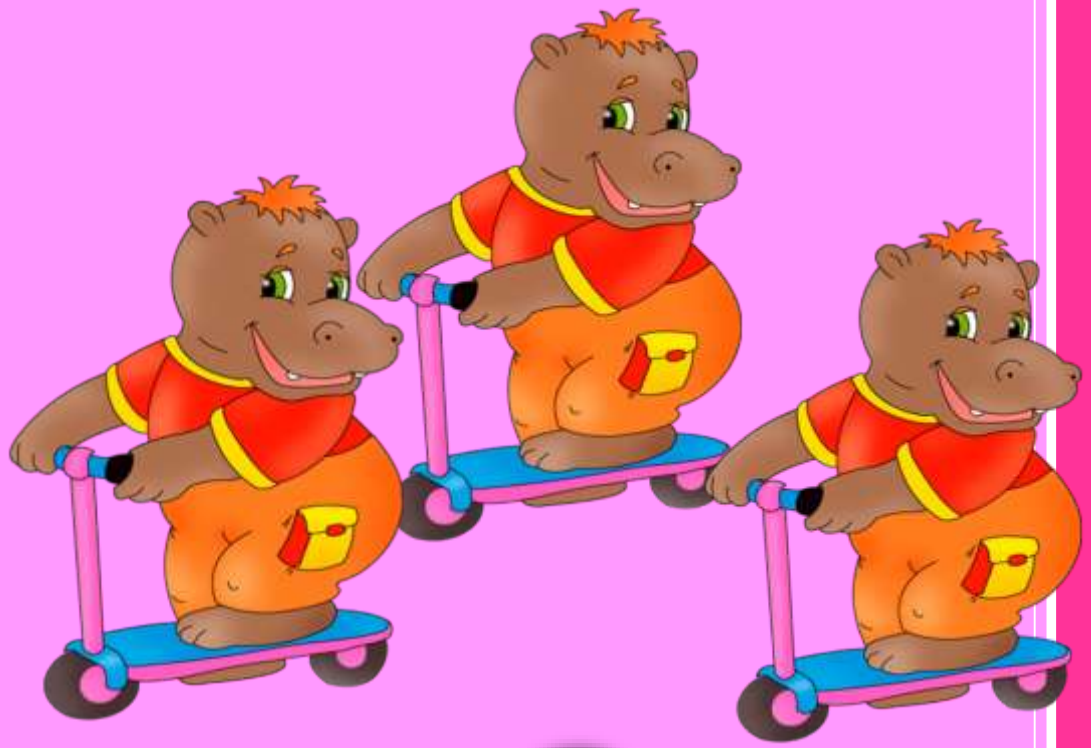

2 < 3

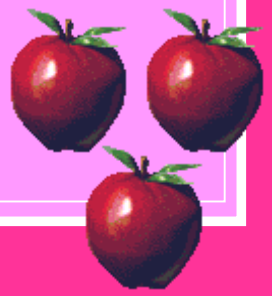

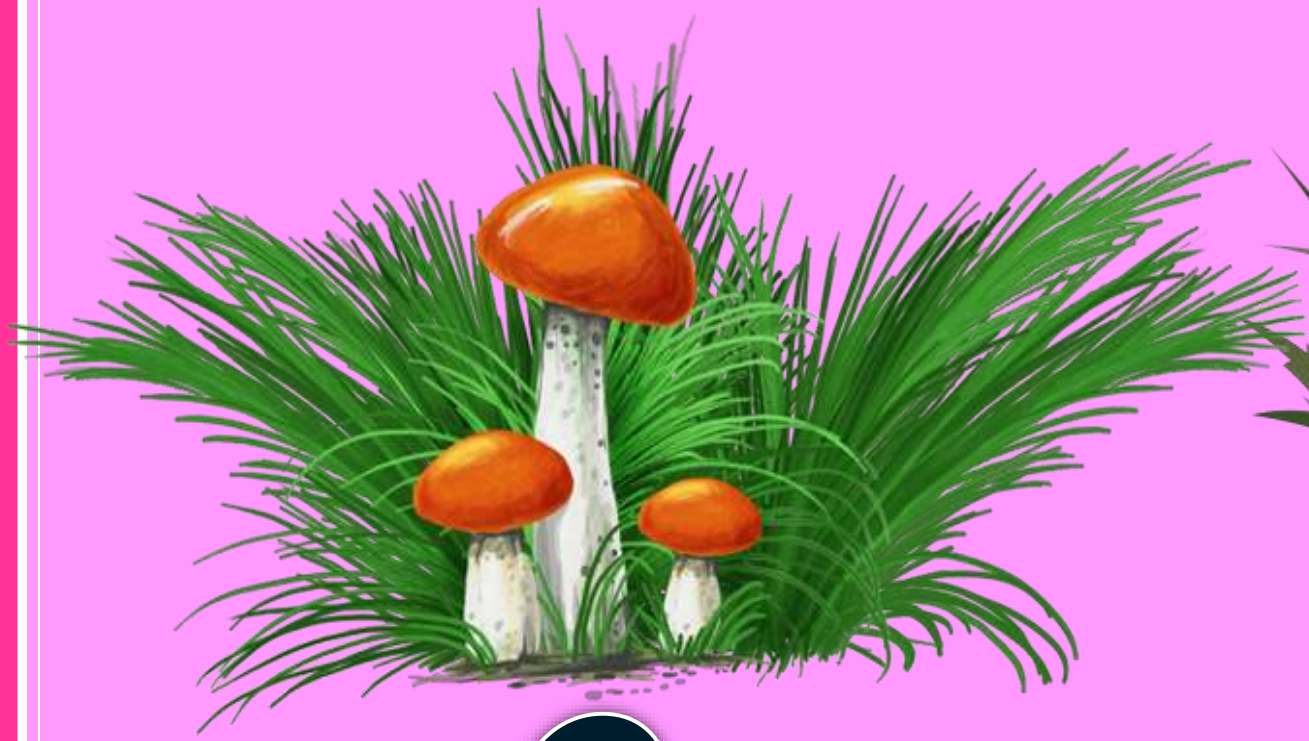

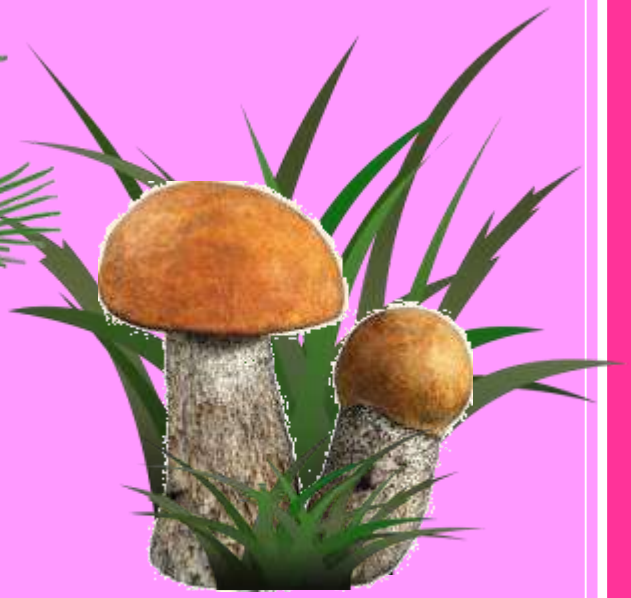

3 > 2

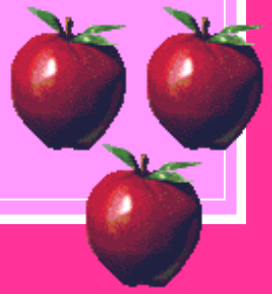

$$1 < 2$$

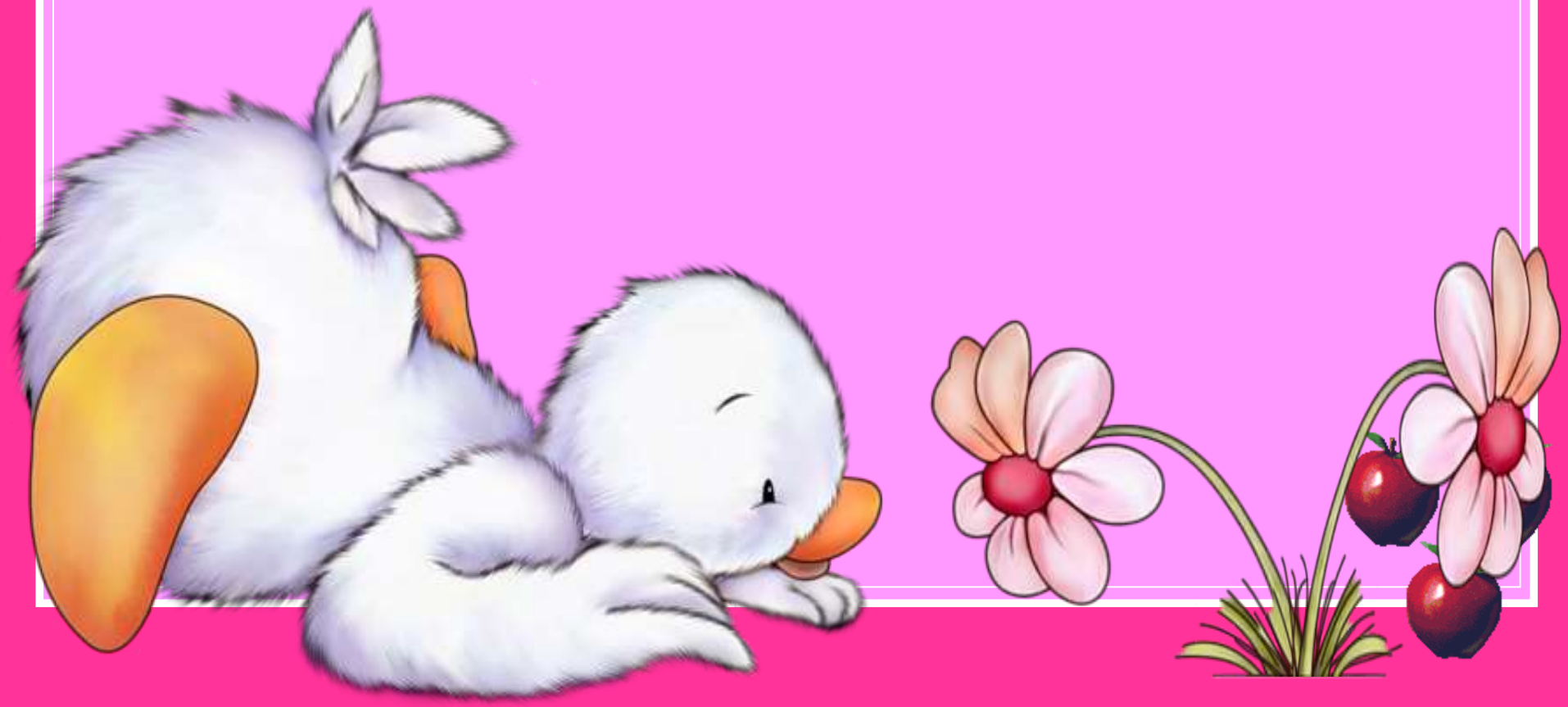

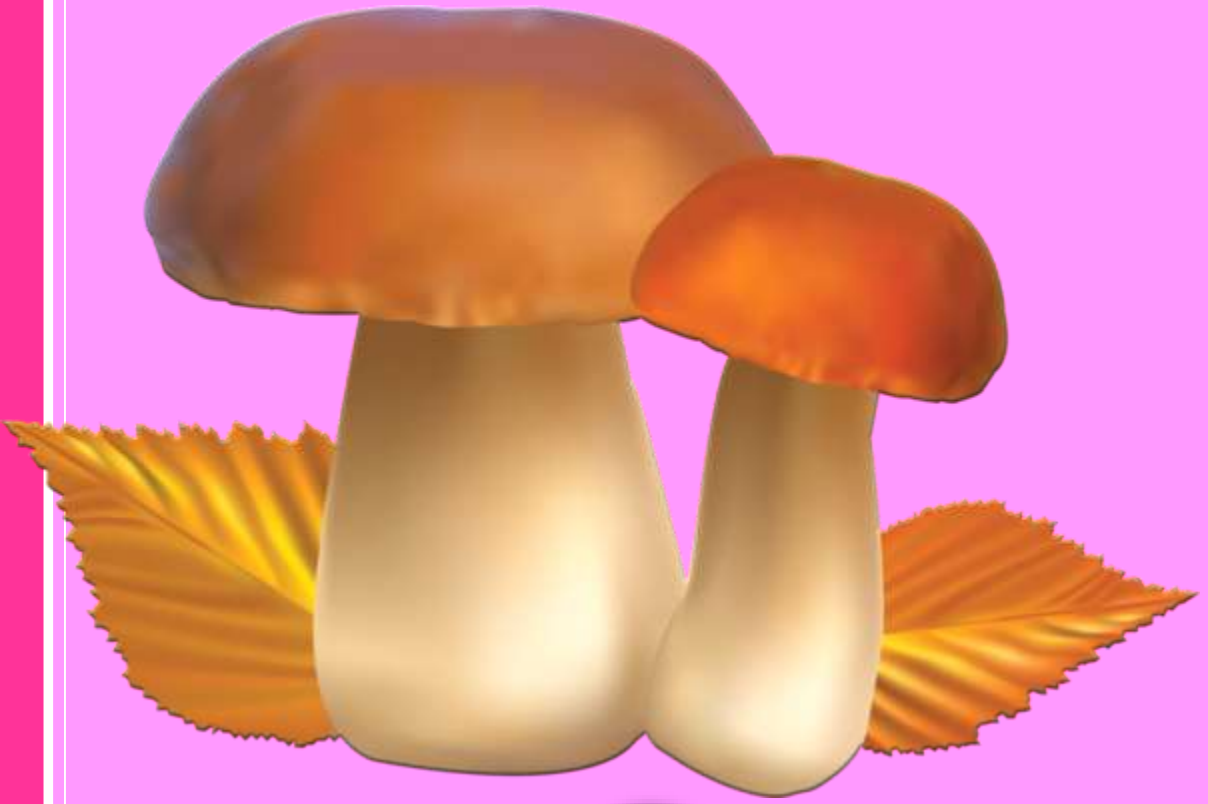

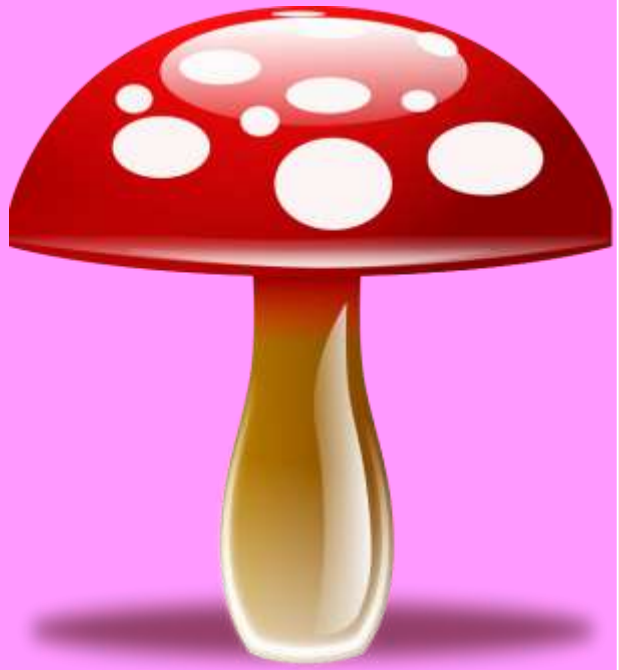

2 > 1

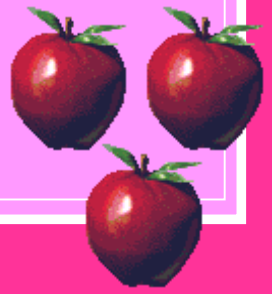

Які цифри вже знаємо?

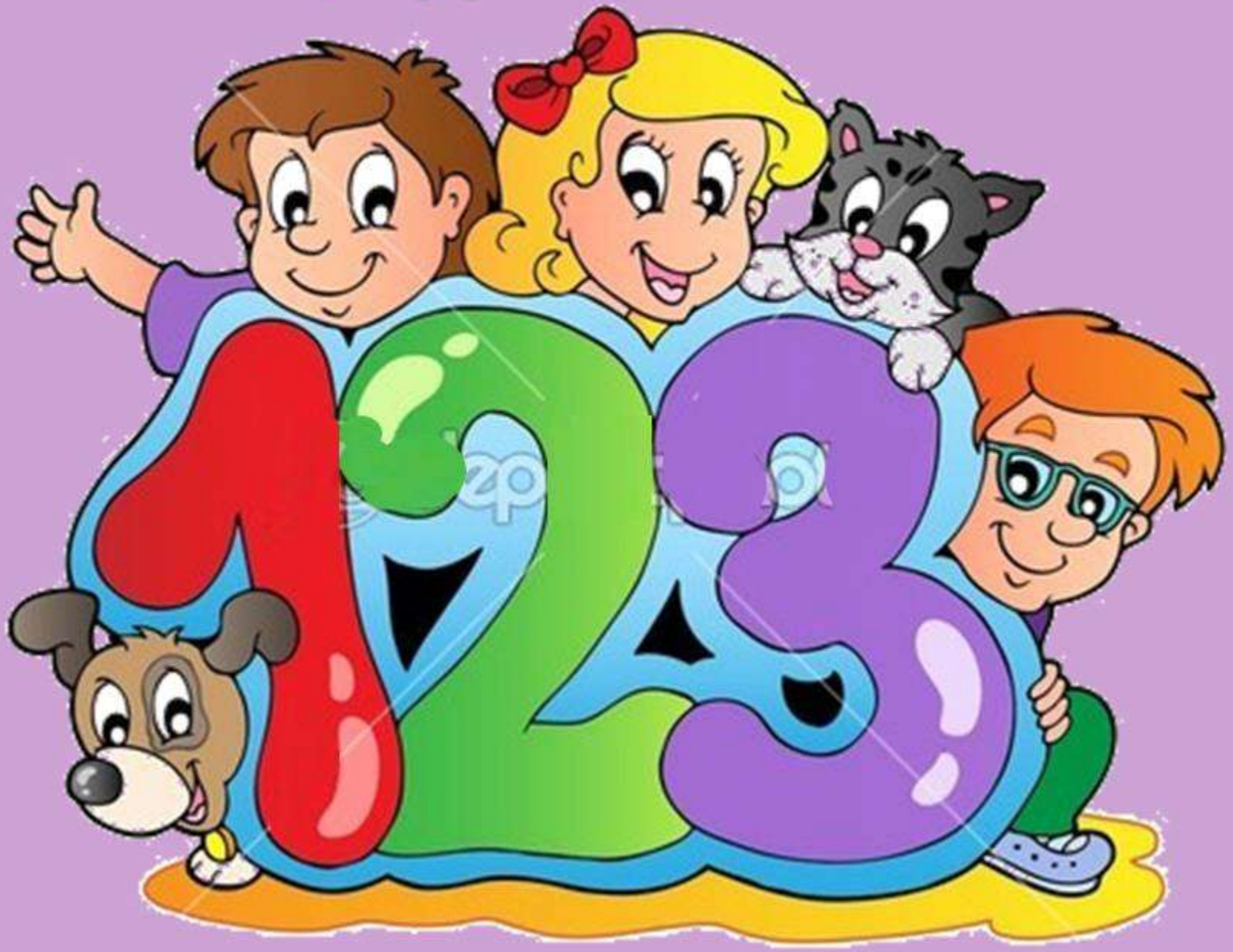

Скільки на малюнку кружечків?

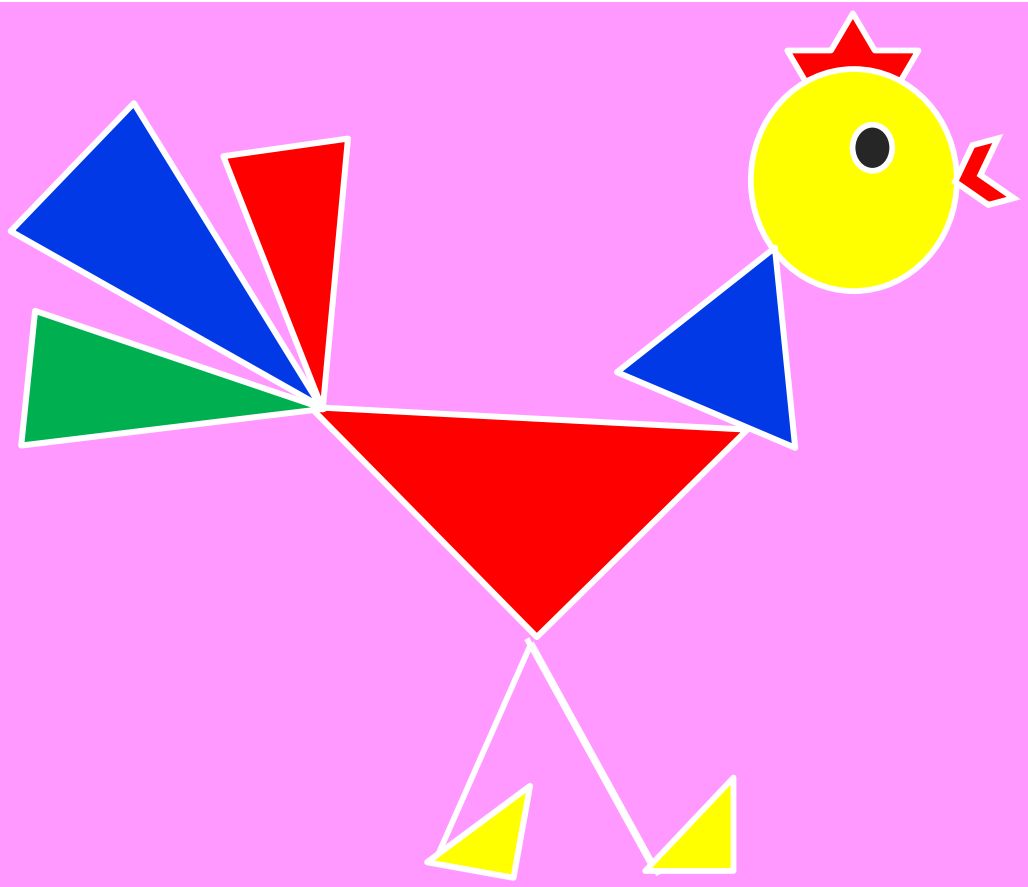